Олимпиада «Физтех» по физике, февраль 2023

Вариант 10-01

Во всех задачах, в ответах допустимы обыкновенные дроби и радикалы.

1. Мяч, посланный теннисистом вертикально вверх, поднимается на максимальную высоту за $T = 2$ с.

1) Найдите начальную скорость V_0 мяча.
2) Теннисист посылает мяч с начальной скоростью V_0 под различными углами к горизонту в направлении высокой вертикальной стенки, находящейся на расстоянии $S = 20$ м от места броска. На какой максимальной высоте мяч ударяется о стенку?

Ускорение свободного падения g =10 м/с^2. Мяч движется в плоскости перпендикулярной стенке. Сопротивление воздуха считайте пренебрежимо малым. Все высоты отсчитываются от точки старта.

2.

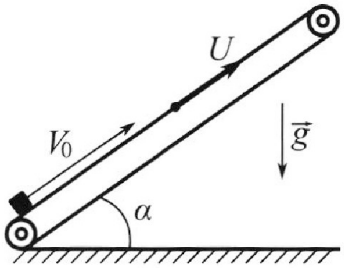

Лента транспортера, предназначенного для подъема грузов, образует с горизонтальной плоскостью угол α такой, что $\sin\alpha = 0{,}8$ (см. рис.).

В первом опыте небольшую коробку ставят на *покоящуюся* ленту транспортера и сообщают коробке начальную скорость $V_0 = 4$ м/с. Коэффициент трения скольжения коробки по ленте $\mu = \frac{1}{3}$. Движение коробки прямолинейное.

1) За какое время T после старта коробка пройдет *в первом опыте* путь $S = 1$ м?

Во втором опыте коробку ставят на ленту транспортера, *движущуюся* со скоростью $U = 2$ м/с, и сообщают коробке скорость $V_0 = 4$ м/с.

2) На как ом расстоянии L от точки старта скорость коробки во втором опыте будет равна $U = 2$ м/с?
3) На какой высоте H, отсчитанной от точки старта, скорость коробки во втором опыте станет равной нулю? Ускорение свободного падения g =10 м/с^2. Все кинематические величины измерены в лабораторной системе отсчета.

3.

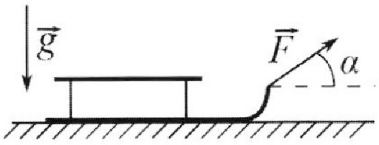

Санки дважды разгоняют из состояния покоя до одной и той же скорости V_0 за одинаковое время.

В первом случае санки тянут, действуя постоянной по модулю силой, направленной под углом α к горизонту (см. рис.).

Во втором случае такая же по модулю сила, приложенная к санкам, направлена горизонтально. После достижения скорости V_0 действие внешней силы прекращается.

1) Найдите коэффициент μ трения скольжения санок по горизонтальной поверхности.
2) Через какое время T после прекращения действия силы санки остановятся? Ускорение свободного падения g.

Санки находятся на горизонтальной поверхности. Движение санок прямолинейное.

Олимпиада «Физтех» по физике, февраль 2023

Вариант 10-01

Во всех задачах, в ответах допустимы обыкновенные дроби и радикалы.

4

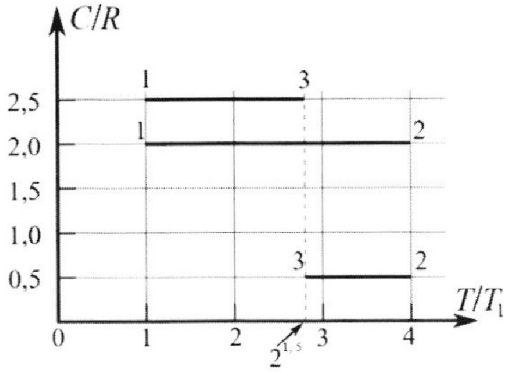

. Тепловой двигатель работает по циклу 1-2-3-1. Рабочее вещество – один моль одноатомного идеального газа. Для вычисления КПД цикла ученик десятого класса построил график зависимости молярной теплоемкости C газа (в единицах универсальной газовой постоянной R) от температуры в процессах: 1-2, 2-3, 3-1 (см. рис.). Температура газа в состоянии 1 $T_1 = 400$ К, универсальная газовая постоянная $R = 8{,}31$ Дж/(моль·К).

1) Найдите работу A_{12} газа в процессе 1-2.

2) Найдите КПД η цикла.

3)

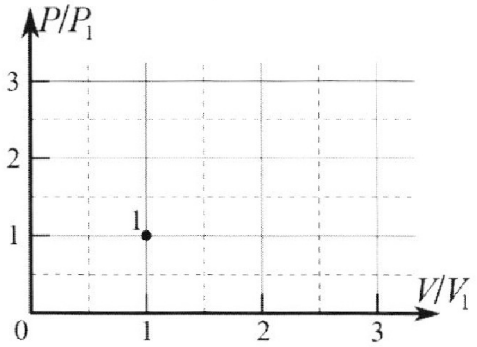

Постройте график цикла в координатах $(P/P_1, V/V_1)$, где P_1 и V_1 давление и объём в состоянии 1. Для построения графика перенесите шаблон (см. ниже) в чистовик своей работы. Точка 1 на графике соответствует состоянию 1 газа в цикле.

5

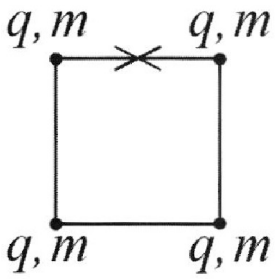

. Четыре заряженных шарика связаны легкими нерастяжимыми нитями так, что шарики находятся в вершинах квадрата со стороной b (см. рис.). Масса каждого шарика m, заряд q.

1) Найдите силу T натяжения нитей.

Одну нить пережигают.

2) Найдите скорость V любого, выбранного Вами шарика, в тот момент, когда шарики будут находиться на одной прямой.

3) На ка ком расстоянии d от точки старта будет находиться в этот момент любой из двух шариков, изначально расположенных вверху (на рисунке)?

Коэффициент пропорциональности в законе Кулона k. Действие сил тяжести считайте пренебрежимо малым.

На одной странице можно оформлять **только одну** задачу.
Отметьте крестиком номер задачи,
решение которой представлено на странице:

1 [X] 2 [ ] 3 [ ] 4 [ ] 5 [ ] 6 [ ] 7 [ ]

Если отмечено более одной задачи или не отмечено ни одной задачи,
страница считается черновиком и не проверяется. Порча QR-кода недопустима!

МФТИ

№1

1)

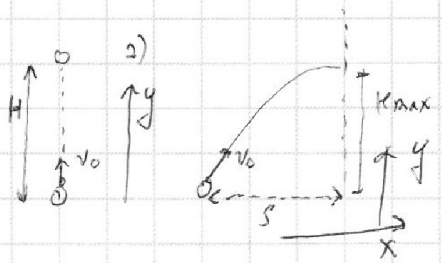

$\vec{r} = \vec{r_0} + \vec{v_0}t + \frac{\vec{a}t^2}{2}$

$\vec{v} = \vec{v_0} + \vec{a}t$

$v=0$ (H_{max} - мяч остановился)

Оу: $0 = v_0 - gT$

$T = \frac{v_0}{g}$; $v_0 = gT = 2 \cdot 10 м/с^2 = 20 м/с$

2) $\begin{cases} \vec{r} = \vec{r_0} + \vec{v_0}t + \frac{\vec{a}t^2}{2} \ (1) \\ \vec{v} = \vec{v_0} + \vec{a}t \end{cases}$

(1) Ox: $S = v_0 \cdot \cos\alpha \cdot t$ $\Leftrightarrow \begin{cases} \cos\alpha = \frac{S}{v_0 t} \\ \sin^2\alpha = 1 - \cos^2\alpha \end{cases} \Leftrightarrow \sin\alpha = \sqrt{1 - \frac{S^2}{v_0^2 t^2}}$

(1) Oy: $H = v_0 \sin\alpha \, t - \frac{gt^2}{2}$

$$H = v_0 t \cdot \sqrt{1 - \frac{S^2}{v_0^2 t^2}} - \frac{gt^2}{2}$$

$$H + \frac{gt^2}{2} = v_0 t \cdot \sqrt{1 - \frac{S^2}{v_0^2 t^2}} \ (**2)$$

$$H^2 + Hgt^2 + \frac{g^2 t^4}{4} = v_0^2 t^2 \left(1 - \frac{S^2}{v_0^2 t^2}\right)$$

$$H^2 + Hgt^2 + \frac{g^2 t^4}{4} = v_0^2 t^2 - S^2$$

$$t^4 + \frac{4}{g^2}(Hg - v_0^2)t^2 + \frac{4}{g^2}(H^2 + S^2) = 0$$

$t^2 = e$, т.к случай предельный, то $\exists! t \Leftrightarrow e_{min}$, значит

$D = 0$

$$e^2 + \frac{4}{g^2}(Hg - v_0^2)e + \frac{4}{g^2}(H^2 + S^2) = 0$$

$$D = 0 = \frac{16}{g^4}(Hg - v_0^2)^2 - \frac{16}{g^2}(H^2 + S^2)$$

$$g^2 H^2 - 2v_0^2 g H + v_0^4 = H^2 g^2 + S^2 g^2$$

$$H = \frac{v_0^4 - S^2 g^2}{2 v_0^2 g} = \frac{20^4 - 20^2 \cdot 10^2}{2 \cdot 20^2 \cdot 10} = \frac{20^2 - 10^2}{2 \cdot 10} = 15 м$$

Ответ: 1) $v_0 = 20 м/с$; 2) $H = 15 м$

На одной странице можно оформлять **только одну** задачу.
Отметьте крестиком номер задачи,
решение которой представлено на странице:

1 ☐ 2 ☒ 3 ☐ 4 ☐ 5 ☐ 6 ☐ 7 ☐

Если отмечено более одной задачи или не отмечено ни одной задачи,
страница считается черновиком и не проверяется. Порча QR-кода недопустима!

МФТИ

№2

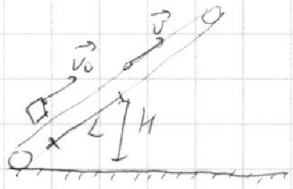

Заметим, что когда ~~v_0 становится~~ скорость тела становится равной скорости конвеера, сила трения меняет направление.

$v_к = 2м/с$; $v_0 = 4м/с$, $H, L \to v_к = 2м/с$

$H = L \cdot \sin\alpha$

$\frac{v_0^2}{2} \cdot m = \frac{v_к^2}{2} \cdot m + F_{тр} \cdot L + mgH$ (ЗСЭ)

$\frac{v_0^2}{2} = \frac{v_к^2}{2} + g\mu\cos\alpha \cdot L + L\sin\alpha g$

$L = \frac{v_0^2 - v_к^2}{2g(\sin\alpha + \mu\cos\alpha)} = \frac{4^2 - 2^2}{20(0{,}8 + \frac{1}{3} \cdot 0{,}6)} = \frac{16-4}{20} = 0{,}6м$

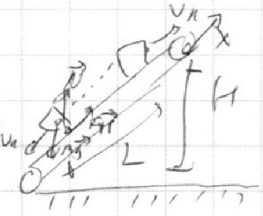

$m\vec{a} = m\vec{g} + \vec{N} + \vec{F_{тр}}$

OX: $ma' = mg\sin\alpha - mg\cos\alpha\mu = 6м/с^2$

~~$\vec{v_к} = \vec{v_0} + \vec{a}t$~~

~~OX: $2 = 4 + 6 \cdot t$; $t = \frac{4}{6} = \frac{2}{3}с$~~

~~$L' = a'\frac{t^2}{2} - v_0 t$; $L' = 6 \cdot \frac{(\frac{4}{3})^2}{2} - 2 \cdot \frac{4}{3} = \frac{6 \cdot 16}{18} - \frac{8}{3} =$~~

~~$= \frac{16}{3} - \frac{8}{3} = \frac{8}{3}м$~~

~~$L' = a'\frac{t^2}{2} - v_0 t$;~~

~~$L' = 6 \cdot \frac{9 \cdot 2}{9 \cdot 2} - 2 \cdot \frac{2}{3} = 1 - 1\frac{4}{3} =$~~

~~Перейдем в СО конвеера: $v_{CO} = 0м/с$~~

~~$2 = 0 + \frac{a't}{2} \Rightarrow t =$~~

На одной странице можно оформлять **только одну** задачу.
Отметьте крестиком номер задачи,
решение которой представлено на странице:

1 ☐ 2 ☒ 3 ☐ 4 ☐ 5 ☐ 6 ☐ 7 ☐

Если отмечено более одной задачи или не отмечено ни одной задачи,
страница считается черновиком и не проверяется. Порча QR-кода недопустима!

МФТИ

$m\vec{a} = m\vec{g} + \vec{N} + \vec{F_{тр}}$ (II ЗН)

~~OY: $mg = N \cdot \cos\alpha$~~

~~OX:~~ OY: $N = mg\cos\alpha$

1)

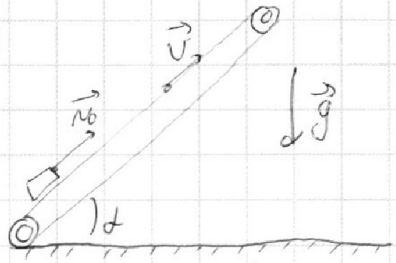

OX: $ma = mg\sin\alpha + F_{тр}$

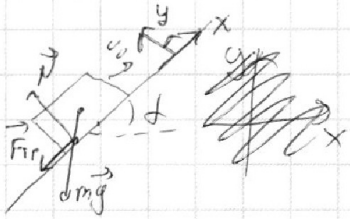

$ma = mg\cos\alpha\mu + mg\sin\alpha$;

$a = g(\cos\alpha\mu + \sin\alpha)$

$\sin\alpha = 0{,}8$; $\cos\alpha = \sqrt{1-\sin^2\alpha} = 0{,}6$

$a = 10 \cdot (0{,}6 \cdot \frac{1}{3} + 0{,}8) = 10\,м/с^2$

1) посчитаем время движения до остановки:

$\vec{v} = \vec{v_0} + \vec{a}t$; $\vec{r} = \vec{r_0} + \vec{v_0}t + \frac{\vec{a}t^2}{2}$

OX: $t_{вв} = \frac{v_0}{a} = \frac{4}{10} = 0{,}4\,с$

$S_{верх} = v_0 t - \frac{at^2}{2} = 4 \cdot 0{,}4 - \frac{10}{2} \cdot 0{,}16 = 0{,}8\,м < S = 1\,м$

$S_{вниз} = S - S_{верх} = 1 - 0{,}8 = 0{,}2\,м$

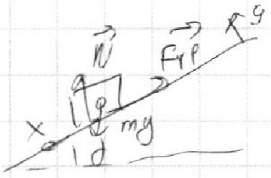

$m\vec{a'} = m\vec{g} + \vec{F_{тр}} + \vec{N}$

OX: $ma' = mg\sin\alpha - mg\mu\cos\alpha$; $a' = g(\sin\alpha - \mu\cos\alpha) =$

$= 10 \cdot (0{,}8 - 0{,}6 \cdot \frac{1}{3}) = \cancel{0{,}6}\ 6$

$S_{вниз} = \frac{a't^2}{2}$; $t_{вн} = \sqrt{\frac{2S_{вниз}}{a'}} = \sqrt{\frac{2 \cdot 2}{\cancel{0{,}6}\ 6}} = \sqrt{\frac{2}{3}}\,с \approx 0{,}82\,с$

$T = t_{вв} + t_{вн} = 0{,}4 + 0{,}82 \approx 1{,}22\,с$

На одной странице можно оформлять **только одну** задачу.
Отметьте крестиком номер задачи,
решение которой представлено на странице:

1 ☐ 2 ☒ 3 ☐ 4 ☐ 5 ☐ 6 ☐ 7 ☐

Если отмечено более одной задачи или не отмечено ни одной задачи,
страница считается черновиком и не проверяется. Порча QR-кода недопустима!

МФТИ

№2

$\vec{v_n} = \vec{v_0} + \vec{a}t$

OX: $2 = -2 + at$

$t = \frac{2}{3}c$; $L_1 = \frac{at^2}{2} - v_0 t$;

$L_2 = L_1 + L_{кон} = -\left|\frac{at^2}{2} - v_0 t\right| + v_0 t = \left|6\cdot\left(\frac{2}{3}\right)^2 - \frac{2}{3}\right| = +\frac{4}{3}м$

$L_2 = L_2 + l = \frac{4}{3} + 0,6 \approx 1,93м$

3) $L_1' = 0,6м$

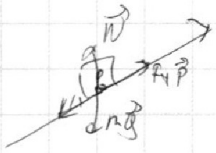

$\vec{v} = \vec{v_0} + \vec{a}t$

OX: $v - (v_0 - v) = t \cdot a$

$t = \frac{4-2}{6} = \frac{2}{3}c$

$\Delta L = v_0 t - \frac{at^2}{2} = 2 \cdot \frac{1}{3} - \frac{6 \cdot \left(\frac{1}{3}\right)^2}{2} = \frac{1}{3}м$

$H = (l + \Delta L)\sin\alpha = \left(0,6 + \frac{1}{3}\right) \cdot 0,8 = 0,93 \cdot 0,8 \approx 0,74м$

Ответ: 1) $T \approx 1,22c$; 2) $L_2 = 1,93м$; 3) $H \approx 0,74м$

На одной странице можно оформлять **только одну** задачу.
Отметьте крестиком номер задачи,
решение которой представлено на странице:

1 ☐ 2 ☐ 3 ☒ 4 ☐ 5 ☐ 6 ☐ 7 ☐

Если отмечено более одной задачи или не отмечено ни одной задачи,
страница считается черновиком и не проверяется. Порча QR-кода недопустима!

МФТИ

№3 I

I 1) $m\vec{a} = \vec{F} + m\vec{g} + \vec{N} + \vec{F_{тр}}$ (II 34)

1)

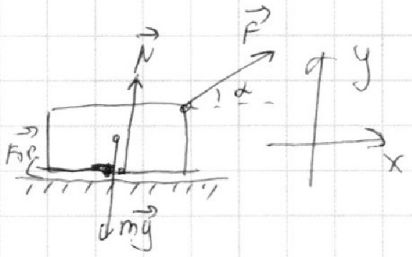

OY: $mg = N + F \cdot \sin\alpha$

$N = mg - F\sin\alpha$

OX: $ma = F \cdot \cos\alpha - F_{тр}$

$F_{тр} = \mu N$

2)

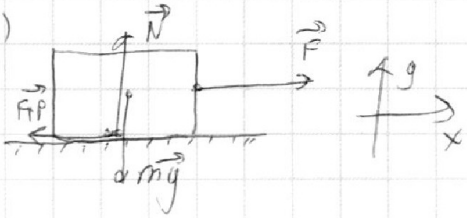

$ma = F\cos\alpha - (mg - F\sin\alpha)\mu$

~~$ma + mg\mu = F(\cos\alpha + \sin\alpha)\mu$ (1)~~ $ma + mg\mu = F\cos\alpha + F\sin\alpha\,\mu$ (1)

2) $m\vec{a} = \vec{F} + m\vec{g} + \vec{N} + \vec{F_{тр}}$ (II 34)

OY: $mg = N$

OX: $ma = F - F_{тр} = F - \mu N = F - \mu mg$.

$F_{тр} = \mu N$

$ma + mg\mu = F$ (2)

~~(1) и (2) ⇒ (1) и (2): $(F\cos\alpha + \sin\alpha)\mu = ma + mg\mu = F$~~

(1) и (2): $F\cos\alpha + F\sin\alpha\,\mu = F$

$$\mu = \frac{1 - \cos\alpha}{\sin\alpha}$$

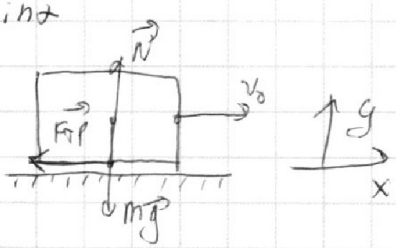

II $m\vec{a} = m\vec{g} + \vec{N} + \vec{F_{тр}}$ (II 34)

OY: $mg = N$

OX: $ma = F_{тр} = \mu N = \mu mg \Leftrightarrow a = \mu g$

$\vec{v} = \vec{v_0} + \vec{a}t$

OX: $0 = v_0 - \mu g T \Leftrightarrow T = \frac{v_0}{\mu g} = \frac{v_0 \sin\alpha}{g(1 - \cos\alpha)}$

Ответ: 1) $\mu = \frac{1 - \cos\alpha}{\sin\alpha}$; 2) $T = \frac{v_0 \sin\alpha}{g(1 - \cos\alpha)}$

На одной странице можно оформлять **только одну** задачу.
Отметьте крестиком номер задачи,
решение которой представлено на странице:

1 ☐ 2 ☐ 3 ☐ 4 ☒ 5 ☐ 6 ☐ 7 ☐

Если отмечено более одной задачи или не отмечено ни одной задачи,
страница считается черновиком и не проверяется. Порча QR-кода недопустима!

МФТИ

$c_V = \frac{i}{2}R \Rightarrow c_V = \frac{3}{2}R,\ c_p = c_V + R = \frac{5}{2}R$ №4 $\Rightarrow$ 13 - изобара

$c = const \Rightarrow pV^{\gamma} = const$

$\delta Q = \delta U + dA$

$c\,dT = c_V\,dT + p\,dV$

$pV = \nu RT$

$(p+dp)(V+dV) = \nu R(T+dT)$

$c = c_V + \frac{p\,dV}{p\,dV + V\,dp}R$

$\frac{(p+dp)(V+dV)}{pV} = \frac{dT+T}{T}$

$\gamma = 1 + \frac{p\,dV}{p\,dV + V\,dp}\frac{R}{R} \Rightarrow$

$\frac{dp}{p} + \frac{dV}{V} = \frac{dT}{T}$

$\Rightarrow \gamma = \frac{9}{9+c}\frac{c - c_V}{R}$

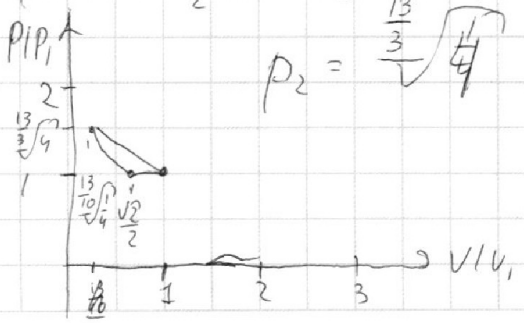

~~13~~ $\begin{cases} pV^{\gamma} = const \\ pV = \nu RT \end{cases} \Rightarrow TV^{\gamma-1} = const$

$\frac{T}{V} = const$

1) $A_{12} = -\Delta U_{12} = -2R \cdot 1200^\circ \approx$
$\approx -19{,}6$ кДж

13: $T_1 = 400^\circ;\ T_3 = 400^\circ \cdot 2^{1,5}$

$\frac{V_1}{T_1} = \frac{V_2}{T_2} \Rightarrow V_2 = \frac{1}{2^{1,5}}V_1$

2) $Q_+ = Q_{13}$

$A_{23} = -c_{23}(T_3 - T_2)$

$A_{31} = -c_{31}(T_3 - T_1)$ $\quad p_3 = p_1$

$A_{12} = -c_{12}(T_2 - T_1)$

$\eta = \frac{A_{23} + A_{31} + A_{12}}{Q_+} =$ 12: $T_1 = 400^\circ;\ T_3 = 1600^\circ$

$= \frac{20 \cdot 400 - 40(2\sqrt{2}-1) - \frac{1}{2}\cdot 40(4-2\sqrt{2})}{2{,}5 \cdot 400 \cdot (2\sqrt{2}-1)}$ 3) $T_1 \cdot V_1^{-\frac{13}{10}} = T_2 \cdot V_2^{-\frac{13}{10}} \Rightarrow V_2 = \sqrt[\frac{13}{10}]{\frac{1}{4}}$

$= \frac{10 - 2\sqrt{2}}{10\sqrt{2} - 5} = \frac{22\sqrt{2} - 2}{35} \approx 80\%$

$p_2 = \sqrt[\frac{13}{3}]{\frac{1}{4}}$

Ответ: 1) $A = -19{,}6$ кДж;
2) $\eta \approx 80\%$

На одной странице можно оформлять **только одну** задачу.
Отметьте крестиком номер задачи,
решение которой представлено на странице:

1 ☐ 2 ☐ 3 ☐ 4 ☐ 5 ☒ 6 ☐ 7 ☐

Если отмечено более одной задачи или не отмечено ни одной задачи,
страница считается черновиком и не проверяется. Порча QR-кода недопустима!

МФТИ

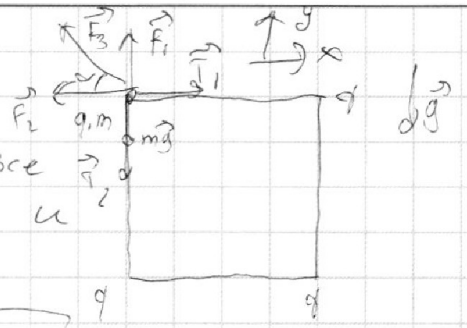

$\vec{0} = m\vec{g} + \vec{F_1} + \vec{F_2} + \vec{F_3} + \vec{T_1} + \vec{T_2}$

1)
т.к картина симметрична, то все достаточно рас-ть 1 шарик и 1 натяжение нити

$Ox: T = F_2 + F_3 \cdot \cos\alpha$; $\cos\alpha = \frac{b^2}{\sqrt{b^2+b^2}} = \frac{\sqrt{2}}{2}$

$T = \cancel{\frac{kb^2}{b^2}} \frac{kq^2}{b^2} + \frac{kq^2}{2b^2} \cdot \frac{\sqrt{2}}{2} = \frac{kq^2}{b^2} \cdot \left(\frac{4+\sqrt{2}}{4}\right) \approx 1{,}35 \frac{kq^2}{b^2}$

2)

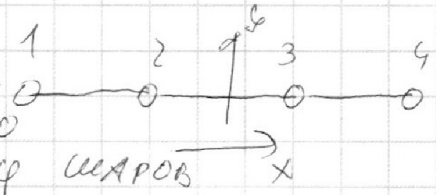

т.к шарики 1 и 4 симметричны и движутся по окр. относительно шаров 2 и 3, то у шаров ~~2~~ 2 и 3 может только существовать скорость по $O\varphi$.

Шарик 1 движется по окружности отн. шарика 3 (нить не провисает)

Если у 3 шара $\exists$ скорость, то перейдем в его систему отчета. Тогда шар 1 не движется по окружности (изменение вектора скорости) противоречие $\Rightarrow$ шар 3 и 4 покоятся.

$m\vec{a_1} = \vec{F_1} + \vec{F_2} + \vec{F_3} + \vec{T}$

$Ox: ma_1 = \frac{kq^2}{b^2} + \frac{kq^2}{4b^2} + \frac{kq^2}{9b^2} = \frac{49kq^2}{36}$;

$a_1 = \frac{49kq^2}{36b^2m}$

На одной странице можно оформлять **только одну** задачу.
Отметьте крестиком номер задачи,
решение которой представлено на странице:

1 ☐ 2 ☐ 3 ☐ 4 ☐ 5 ☒ 6 ☐ 7 ☐

Если отмечено более одной задачи или не отмечено ни одной задачи,
страница считается черновиком и не проверяется. Порча QR-кода недопустима!

МФТИ

$a = \frac{v^2}{b}$ (ОТН З ШАРА)

$\frac{49 kg^2}{36 B^2 m} \cdot b = v_1^2 \Leftrightarrow v_1 = \frac{7g}{6}\sqrt{\frac{k}{Bm}}$

3)

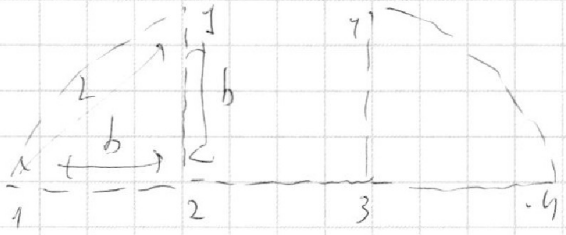

$L = \sqrt{2b^2} = \sqrt{2}b$

Ответ: 3) $L = \sqrt{2}b$

2) $v_1 = \frac{7g}{6}\sqrt{\frac{k}{Bm}}$

3) $T = 1{,}35 \frac{kg^2}{B^2}$

На одной странице можно оформлять **только одну** задачу.
Отметьте крестиком номер задачи,
решение которой представлено на странице:

1 ☒ 2 ☒ 3 ☒ 4 ☒ 5 ☒ 6 ☒ 7 ☒

Если отмечено более одной задачи или не отмечено ни одной задачи,
страница считается черновиком и не проверяется. Порча QR-кода недопустима!

МФТИ

$C_V = \frac{3}{2}R;\ C_p = C_V + R = \frac{5}{2}R \Rightarrow$ 13 - ИЗОБАРА

12, 32 $\quad C = const \Rightarrow \begin{cases} pV^{\gamma} = const \\ pV = \nu RT \end{cases} \Rightarrow T \cdot V^{\gamma-1} = const$

$\gamma = \frac{C}{R}$

12:

$\begin{cases} T_1 = 400^\circ \\ T_2 = 1600^\circ \\ T_3 = 2\sqrt{2} \cdot 400^\circ \end{cases}$

$T_1 \cdot V_1^{\gamma-1} = T_2 \cdot V_2^{\gamma-1} \Rightarrow V_2 = V_1 \cdot \sqrt[\gamma-1]{\frac{T_1}{T_2}} = V_1 \cdot \frac{1}{4}$

23:

$V_2 = V_3 \sqrt{\left(\frac{T_2}{T_3}\right)^2} = \frac{4}{2\sqrt{2}} = \frac{2}{\sqrt{2}}$

$V_2 = \frac{1}{4} \cdot 2\sqrt{2} V_1 = \frac{\sqrt{2}}{2} V_1$

12: $p_1 \cdot V_1^{\gamma} = p_2 V_2^{\gamma}$

$Q = C\delta$

$C_V = C_p - \frac{p\delta V}{p\delta V + V\delta p} R$

$pV^{\frac{5}{2}} = const \qquad \frac{3}{2} - \frac{5}{2}$

$T \cdot V^{\frac{3}{2}-1} = const$

$C_V - C_p = \delta$

На одной странице можно оформлять **только одну** задачу.
Отметьте крестиком номер задачи,
решение которой представлено на странице:

1 2 3 4 5 6 7

Если отмечено более одной задачи или не отмечено ни одной задачи,
страница считается черновиком и не проверяется. Порча QR-кода недопустима!

МФТИ

$pV^{\gamma}=const$

$pV=\nu RT$

$T\cdot V^{\gamma-1}=const$

$V^{\frac{3}{2}}=V^{\frac{3}{2}}$

$T\cdot V=400\cdot V$

$T\cdot V^{\frac{3}{2}}=T\cdot V^{\frac{3}{2}}$

$p\cdot V=const$

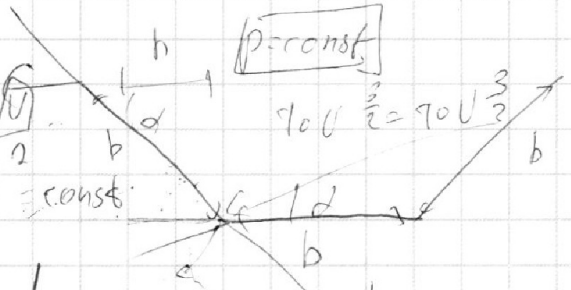

$F=\frac{1}{(2h+b)^2}$ $\quad F=\frac{1}{b^2+(h+b)^2+b^2-h^2}=\frac{1}{2b^2+2bh}$

$\cos\alpha=\frac{h}{b}$ $\quad 400,25\approx 1$

$\frac{(b+h)^2}{2b^2+2bh}$

$\cos\alpha=$

$\frac{5,4}{4}\approx 1,25$

$\begin{array}{r} 1,4 \\ \times\ 24 \\ \hline 3324 \\ +1662 \\ \hline 13944 \end{array}$ $\quad \frac{1,4}{4}$ $\quad 0,35$

$F=$

$\delta Q=\nu A+\delta U$

$C\cdot dT=C_V dT+$

$C=C_V+\frac{pdV}{pdV+Vdp}R$

$C_V=\frac{i}{2}R=\frac{3}{2}R;\ C_p=\frac{5}{2}R$

$A_{12}=-dU=-2\cdot R(1600-400)=$

$=-2400R\approx -19,9$ кДж

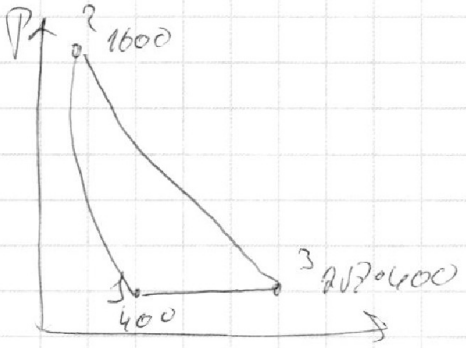

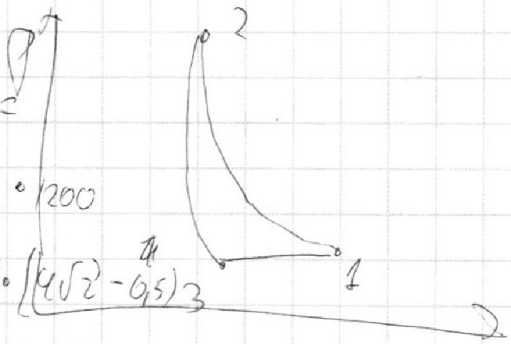

$A=\frac{5}{2}\cdot(2\sqrt{2}-1)+0,5(4-2\sqrt{2})=$

$=400^\circ(5\sqrt{2}-\frac{5}{2}+2-\sqrt{2})=$

$=400^\circ(4\sqrt{2}-\frac{1}{2})=2\cdot 1200$

$Q=\frac{5}{2}(2\sqrt{2}-1)\cdot 400$ $\quad 400^\circ\cdot[4\sqrt{2}-0,5]$

V

На одной странице можно оформлять **только одну** задачу.
Отметьте крестиком номер задачи,
решение которой представлено на странице:

1 ☐ 2 ☐ 3 ☐ 4 ☐ 5 ☐ 6 ☐ 7 ☐

Если отмечено более одной задачи или не отмечено ни одной задачи,
страница считается черновиком и не проверяется. Порча QR-кода недопустима!

МФТИ

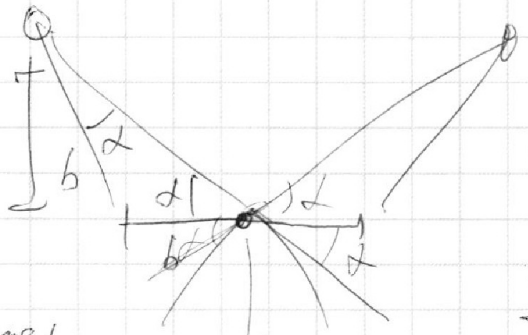

$x = 2b\cos\alpha$

$45^\circ \leftrightarrow 0^\circ$

$b^2 = x^2 + b^2 - 2xb\cos\alpha$

$x = 2xb\cos\alpha = 0$

$a = \frac{2kq^2}{2b^2 - 2b^2\cos\alpha} \cdot \cancel{\cos\alpha}\ \sin\alpha =$

$x =$

$= \frac{2kq^2}{2b^2(1-\cos\alpha)} \cdot \sqrt{1-\cos^2\alpha}$

$a = \frac{2kq^2}{4b^2\cos^2\alpha}\sqrt{1-\cos^2\alpha}\,d\alpha$

$\frac{5}{2}$ $\frac{3}{2}$ $\frac{3}{2}$ $= 0$

$\frac{6}{5} - \frac{3}{2} - 1 = \frac{12-15-10}{10} = \frac{-13}{10}$

На одной странице можно оформлять **только одну** задачу.
Отметьте крестиком номер задачи,
решение которой представлено на странице:

1 [X] 2 [X] 3 [X] 4 [X] 5 [X] 6 [X] 7 [X]

Если отмечено более одной задачи или не отмечено ни одной задачи,
страница считается черновиком и не проверяется. Порча QR-кода недопустима!

МФТИ

№9

$i=3$, $c_{13}=\frac{5}{2}R$; $c_V=\frac{i}{2}R=\frac{3}{2}R$; $c_p=c_V+R=\frac{5}{2}R \Rightarrow$

$\Rightarrow$ 13 – изобара; 12, 32 – ~~изохора~~ $\Rightarrow$

$\Rightarrow A_{12}=-\Delta U_{12}=-2R\cdot\Delta T=-2\cdot 8{,}31\cdot(4-1)400\,K=-19{,}9\,кДж$

$Q_+=Q_{13}=c_{13}\cdot\Delta T$; $Q_{23}=Q_{12}=0$ (~~Адиаб~~)

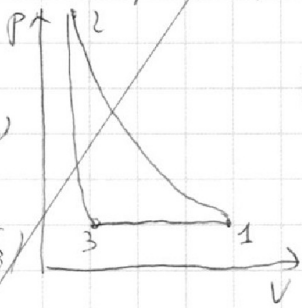

(пояснит. рисунок)

$A_{23}=-c_{23}(T_3-T_2)=c_{23}(T_2-T_3)$

$A_{31}=-c_{31}(T_3-T_1)=c_{31}(T_1-T_3)$

$A_{12}=-c_{12}(T_2-T_1)$

$$\eta=\frac{A_{23}+A_{31}+A_{12}}{Q_+}=\frac{20\cdot400-400(2\sqrt{2}-1)-\frac{1}{2}\cdot400(4-2\sqrt{2})}{\frac{5}{2}\cdot400(2\sqrt{2}-1)}=$$

$$=\frac{6-2\sqrt{2}+1-2+\sqrt{2}}{\frac{5}{2}(2\sqrt{2}-1)}=\frac{10-2\sqrt{2}}{10\sqrt{2}-5}=\frac{(10-2\sqrt{2})(10\sqrt{2}-5)}{200-25}=$$

$$=\frac{100\sqrt{2}-50+40+10\sqrt{2}}{175}=\frac{110\sqrt{2}-10}{175}=\frac{22\sqrt{2}-2}{35}\approx 80\%$$

~~$pV=\nu RT$ (ур-ние)~~ $pV^{\gamma}=const$ (Адиаб)

~~$p=const$: $\frac{V_1}{T_1}=\frac{V_3}{T_3}$~~

12: $\begin{cases} pV=\nu RT \\ pV^2=const \end{cases} \Rightarrow VT=const$

$V_2=V_1\cdot\frac{T_2}{T_1}=\frac{1}{4}V_1$

На одной странице можно оформлять **только одну** задачу.
Отметьте крестиком номер задачи,
решение которой представлено на странице:

1 2 3 4 5 6 7

Если отмечено более одной задачи или не отмечено ни одной задачи,
страница считается черновиком и не проверяется. Порча QR-кода недопустима!

МФТИ

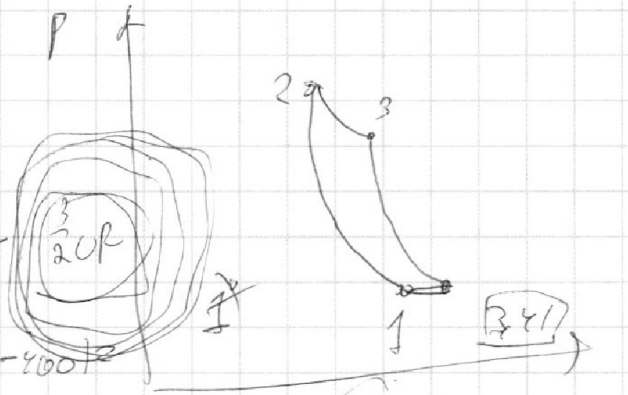

$\boxed{\nu = \nu R}$ $pV = cT$

$C_V = \frac{3}{2}R$; $C_p =$

$\frac{3}{2}\nu R$

1)

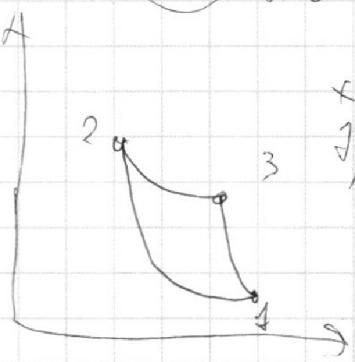

$A = \Delta U$ $Q = cT$

$A = c\Delta T = -2 \cdot R \cdot (1600 - 400)$

$= 2400 \cdot 8{,}31$ pV^{γ}

$Q = cT$

$A_{12} = -2R \cdot 1200$

$A_{23} = +2R(1600 - 2^{1,5})$

$A_{13} = +2{,}5(2^{1,5} \cdot 400 - 400)$

$2 \cdot 2^{1,5} \cdot 400 + 800 - 1000 - 2400$

$800 \cdot 2^{1,5} - 2600$

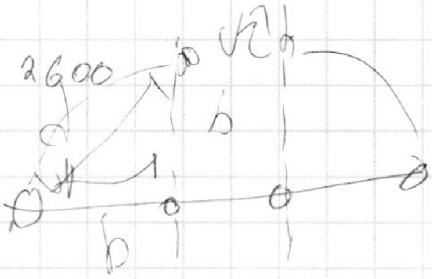

$a = \frac{F}{m} = \frac{4q}{3b} \frac{kq^2}{b^2}$

$a = \frac{kq^2}{b}$

$\frac{10 - 3{,}4}{9} = \frac{8{,}2}{9}$

$v = \sqrt{ab} = \sqrt{\frac{4q}{3mb} \frac{kq^2}{b}} = \frac{7}{6} q \sqrt{\frac{k}{mb}}$

$Q_{\Sigma} = \boxed{2 \cdot R \cdot T} =$

$\frac{1}{3} \cdot 6 + (\frac{1}{3} - \Delta L) 6 =$

$= 0{,}8 \cdot L \cdot 10$

$\frac{1}{3}$ $L = 2 \cdot \frac{1}{3} - \frac{6 \cdot 4}{8 \cdot 2} = \frac{2}{3} - \frac{1}{3} = \frac{1}{3}$

$Q = 14 \Delta L$

$L =$

$C = \frac{3}{2}R + \frac{pdV}{pdV - Vdp} = \frac{5}{2}R$

$\Delta L = \frac{1}{7}$

На одной странице можно оформлять **только одну** задачу.
Отметьте крестиком номер задачи,
решение которой представлено на странице:

1 ☐ 2 ☐ 3 ☐ 4 ☐ 5 ☐ 6 ☐ 7 ☐

Если отмечено более одной задачи или не отмечено ни одной задачи,
страница считается черновиком и не проверяется. Порча QR-кода недопустима!

МФТИ

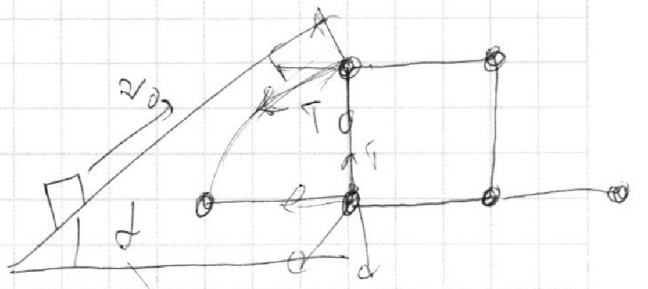

$\sin\alpha = 0{,}8$; $\cos\alpha = 0{,}6$

$g = 10$ $r_v = \frac{3}{2}R$; $r_p = \frac{5}{2}R$

$\frac{v_0^2}{2} = \Delta S \cdot a_p + g\Delta S \cdot \sin\alpha$

$\frac{v_0^2}{2} = 1{,}8\Delta S \cdot 10$

$1{,}8\Delta S = \frac{16}{2} = 8$

$S = 400{,}4$ –

$\frac{1{,}41}{1{,}73}$

$\Delta S = \frac{8}{18} = \frac{4}{9}$ м

$t = \frac{v_0}{a} = \frac{4}{10} = 0{,}4$ с

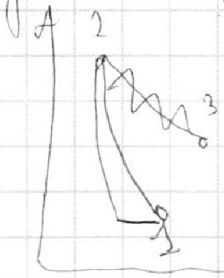

$\frac{S}{9} = \frac{at^2}{2}$ $t = \frac{10}{9 \cdot 10} = t^2$

$t = \frac{1}{3}$ с

$T_\Sigma = t + t = \frac{1}{3} + \frac{4}{10} = \frac{22}{30} \approx$ ~~0,7с~~ 0,73с

$\frac{4^2}{2} = 1{,}8\Delta S + \frac{2^2}{2}$

$6 = 1{,}8\Delta S$; $\Delta S = \frac{1}{3}$ м

1,41

$= 0{,}82$

173×81

173×8

1384

$+173$

На одной странице можно оформлять **только одну** задачу.
Отметьте крестиком номер задачи,
решение которой представлено на странице:

1 2 3 4 5 6 7

Если отмечено более одной задачи или не отмечено ни одной задачи,
страница считается черновиком и не проверяется. Порча QR-кода недопустима!

МФТИ

№2

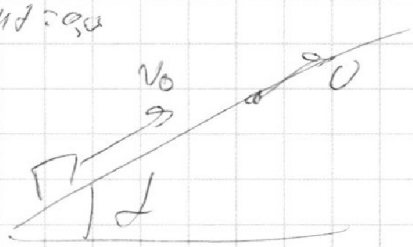

24/60

$\cos\alpha = 0{,}6;\ \sin\alpha = 0{,}8$

$F_{тр} = mg\cos\alpha \cdot \mu$

$a = g\cos\alpha\,\mu + g\sin\alpha$

$a = g(\cos\alpha\,\mu + \sin\alpha) =$

$= 100\left(0{,}60\,\frac{1}{3} + 0{,}8\right) = 10$

$S = v_0 t - \frac{at^2}{2}$

$5t^2 - 4t + 1 \mid t = 1$

$5t^2 - 5t$

$t + 1$

$5t^2 - 4t + 1 = 0$

$t = 1$ с

$t = \frac{1}{5}$ с

$D = 4 \pm \sqrt{16 - 20}$ нуж. нет решений

№3

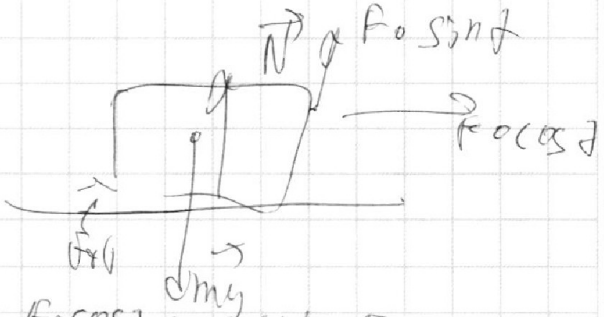

$a_1 = a_2$

$ma = F\cos\alpha - (mg - F\sin\alpha)\mu$

$ma = F - mg\mu$

$ma = F\cos\alpha - mg\mu + F\sin\alpha\,\mu$

$F = F\cos\alpha + F\sin\alpha\,\mu$

$1 = \cos\alpha + \sin\alpha\,\mu;\ \mu = \frac{1 - \cos\alpha}{\sin\alpha}$

$a = g\mu;\ v_0 = t_0\, g\mu$

$v_0 = t_0\, g \cdot \frac{1 - \cos\alpha}{\sin\alpha}$

$t = \frac{v_0}{g} \cdot \frac{\sin\alpha}{1 - \cos\alpha}$

На одной странице можно оформлять **только одну** задачу.
Отметьте крестиком номер задачи,
решение которой представлено на странице:

1 ☐ 2 ☐ 3 ☐ 4 ☐ 5 ☐ 6 ☐ 7 ☐

Если отмечено более одной задачи или не отмечено ни одной задачи,
страница считается черновиком и не проверяется. Порча QR-кода недопустима!

МФТИ

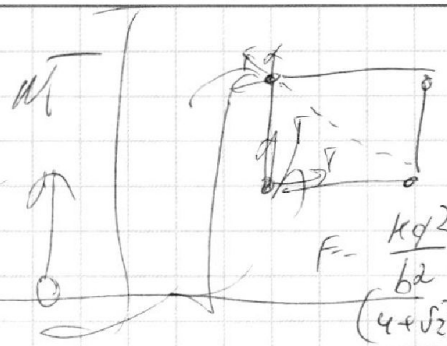

$T = 2c$

$\overline{t} = \frac{k}{g} \Rightarrow v = 20 м/с$

$F = \frac{kq^2}{b^2} + \frac{kq^2}{2b^2\sqrt{2}} = \frac{(4+\sqrt{2})kq^2}{4}$

$\sin\alpha = \sqrt{1 - \frac{g}{v_0 t}}$

$S = v_0 \cos\alpha \cdot t$

$H = v_0 \sin\alpha \cdot t - \frac{gt^2}{2}$

$H = v_0\sqrt{1 - \left(\frac{g}{v_0 t}\right)^2 t^2} - \frac{gt^2}{2}$

$2{,}5 = \frac{pdV + Vdp}{pdV + Vdp}$

$Vdp = -\frac{3}{5}Vdp$

$F = \frac{kq^2}{b^2} + \frac{kq^2}{4b^2} + \frac{kq^2}{9b^2} = \frac{49}{36}\frac{kq^2}{b^2}$

$H^2 + gHt^2 + \frac{g^2t^4}{4} = v_0^2t^2\left(1 - \left(\frac{g}{v_0 t}\right)^2\right)$

$H^2 + gHt^2 + \frac{g^2}{4} \cdot t^4 = v_0^2t^2 - \frac{g^2 S}{4}$

$t^2 = x$

$\frac{g^2}{4} \cdot t^4 + gH \cdot t^2 - v_0^2t^2 + S^2 + H^2 = 0$

$x^2 + \frac{4H}{g} \cdot x + \frac{4}{g^2}(gH - v_0^2)x + \frac{4S^2}{g^2} + \frac{4H^2}{g^2} = 0$

$D = 0$:

$D = \frac{16}{g^4}(gH - v_0^2)^2 - \frac{16}{g^2}(S^2 + H^2) = 0$

$\frac{g^2H^2 - 2gHv_0^2 + v_0^4}{g^2} = S^2 + H^2$

$2gHv_0^2 = S^2g^2 - \frac{v_0^4}{g^2}$

$-\frac{2gHv_0^2}{g^2} + \frac{v_0^4}{g^2} = S^2$

$H = \frac{v_0^4 - S^2g^2}{2gv_0^2} =$

$\frac{20^4 - 20^2 \cdot 10^2}{2 \cdot 10 \cdot 20^2} = \frac{20^2 - 10^2}{20} = \frac{400 - 10}{20} = 15 м$