МОСКОВСКИЙ
ФИЗИКО-ТЕХНИЧЕСКИЙ
ИНСТИТУТ

ОЛИМПИАДА "ФИЗТЕХ"
ПО МАТЕМАТИКЕ

10 КЛАСС. Вариант 5

1. [3 балла] Третий член арифметической прогрессии равен $3x+3$, пятый член равен $(x^2+2x)^2$, а девятый равен $3x^2$. Найдите x.

2. [4 балла] Найдите наибольшее значение выражения $4y+8x$ при условии

$$\begin{cases} |x-3y| \leqslant 3, \\ |3x-y| \leqslant 1. \end{cases}$$

3. [5 баллов] Найдите все пары (m,n) натуральных чисел, для которых одно из чисел $A = m^2 + 2mn + n^2 - 9m - 9n$ и $B = m^2n + mn^2 - 3mn$ равно $13p^2$, а другое равно $75q^2$, где p и q – простые числа.

4. [5 баллов] Прямая, параллельная биссектрисе AX треугольника ABC, проходящая через середину M его стороны BC, пересекает сторону AB и продолжение стороны AC в точках Z и Y соответственно. Найдите BC, если $AC = 18$, $AZ = 6$, $YZ = 8$.

5. [4 балла] Решите систему уравнений

$$\begin{cases} \sqrt{x+1} - \sqrt{6-y} + 5 = 2\sqrt{6+5x-y^2}, \\ x^4 + 5x^2 - \sqrt{y} = y^4 - \sqrt{x} + 5y^2. \end{cases}$$

6. [4 балла] На тетрадном листе нарисован квадрат 8×8 клеток (стороны квадрата идут вдоль границ клеток), а все узлы сетки внутри квадрата или на его границе покрашены в чёрный цвет. Найдите количество способов перекрасить два узла в белый цвет, если раскраски, получающиеся друг из друга поворотом, считаются одинаковыми.

7. [6 баллов] В треугольнике ABC на медиане AM и биссектрисе CL как на диаметрах построены окружности Ω и ω соответственно, пересекающиеся в точках P и Q. Отрезок PQ параллелен высоте треугольника ABC, проведённой из вершины B. Окружность Ω пересекает сторону AC повторно в точке N. Найдите длины сторон AC и BC, если $AB = 10$, $AN = 8$.

На одной странице можно оформлять **только одну** задачу. Отметьте **крестиком** номер задачи, решение которой представлено на странице. Также укажите номер страницы и суммарное количество страниц в решении каждой задачи отдельно.

1 [x] 2 [ ] 3 [ ] 4 [ ] 5 [ ] 6 [ ] 7 [ ]

СТРАНИЦА 1 ИЗ 10

Если отмечено более одной задачи или не отмечено ни одной задачи, страница считается черновиком и не проверяется. **Страницы по каждой из задач нумеруются отдельно.** Порча QR-кода недопустима!

$\{a_i\}$ – ар. пр.

$a_3 = 3x+3$

$a_5 = (x^2+2x)^2$

$a_9 = 3x^2$

$x - ?$

$a_3 = a_1 + 2d = 3x+3$

$a_5 = a_1 + 4d = (x^2+2x)^2 = a_3 + 2d$

$a_9 = a_1 + 8d = 3x^2 = a_3 + 6d$

$$\begin{cases} 3x+3+2d = (x^2+2x)^2 \\ 3x+3+6d = 3x^2 \end{cases} \Rightarrow$$

$$\begin{cases} 3x+3+2d = x^4+4x^3+4x^2 \\ x^2-x-1-2d = 0 \end{cases} \Rightarrow \begin{cases} x^4+4x^3+4x^2-3x-3-2d = 0 \\ d = \dfrac{x^2-x-1}{2} \end{cases}$$

$\cancel{x^4+4x^3+4x^2-3x-3+x^2-x-1=0}$

$x^4+4x^3+5x^2-4x-4=0$

$\cancel{16-32+20+-1: 1-4+5+4}$

$-2: 16-32+20-4=0$

$-4: \cancel{256-256+80+64-4}$

$\cancel{1+4+5-4-4}$

$$\begin{array}{l} x^4+4x^3+5x^2-4x-4 \;\big|\; x+2 \\ \underline{x^4+2x^3} \qquad\qquad x^3+2x^2+x \\ \quad 2x^3+5x^2 \\ \quad \underline{2x^3+4x^2} \\ \qquad x^2-4x \\ \qquad \underline{x^2+2x} \\ \qquad\quad -6x-4 \end{array}$$

$x^4+4x^3+4x^2-3x-3-x^2+x+1=0$

$x^4+4x^3+3x^2-2x-2=0$

$-1: 1-4+3+2-2=0$

продол. на стр. 2

На одной странице можно оформлять **только одну** задачу. Отметьте **крестиком** номер задачи, решение которой представлено на странице. Также укажите номер страницы и суммарное количество страниц в решении каждой задачи отдельно.

1 [X] 2 [ ] 3 [ ] 4 [ ] 5 [ ] 6 [ ] 7 [ ]

СТРАНИЦА 2 ИЗ 10

Если отмечено более одной задачи или не отмечено ни одной задачи, страница считается черновиком и не проверяется. **Страницы по каждой из задач нумеруются отдельно.** Порча QR-кода недопустима!

$$\begin{array}{l|l} -x^4+4x^3+3x^2-2x-2 & x+1 \\ \underline{x^4+x^3} & x^3+3x^2+0-2 \\ -3x^3+3x^2 & \\ \underline{3x^3+3x^2} & \\ -0-2x & \\ -\underline{2x-2} & \\ 0 & \end{array}$$

$-1: -1+3-2=0$

$$\begin{array}{l|l} -x^3+3x^2+0-2 & x+1 \\ \underline{x^3+x^2} & x^2+2x-2 \\ -2x^2+0 & \\ \underline{2x^2+2x} & \\ -2x-2 & \\ 0 & \end{array}$$

$x^2-2x-2=0$

$D/4 = 1+2=3$

$x_{1,2} = 1 \pm \sqrt{3}$

$$\left[\begin{array}{l} x=-1 \\ x=1\pm\sqrt{3} \end{array}\right.$$

Ответ: $1-\sqrt{3}; -1; 1+\sqrt{3}$

На одной странице можно оформлять **только одну** задачу. Отметьте **крестиком** номер задачи, решение которой представлено на странице. Также укажите номер страницы и суммарное количество страниц в решении каждой задачи отдельно.

1 ☐ 2 ☒ 3 ☐ 4 ☐ 5 ☐ 6 ☐ 7 ☐

СТРАНИЦА 4 ИЗ 10

Если отмечено более одной задачи или не отмечено ни одной задачи, страница считается черновиком и не проверяется. **Страницы по каждой из задач нумеруются отдельно.** Порча QR-кода недопустима!

$\frac{x}{3}+1=3x-1 \mid \cdot 3$

$9x-x=3+3$

$8x=6$

$x=\frac{3}{4} \Rightarrow y=\frac{\cancel{3}}{4\cdot\cancel{3}}+1=\frac{5}{4}$

$4y+8x=\frac{5\cdot\cancel{4}}{\cancel{4}}+\frac{\cancel{8}^{2}\cdot 3}{\cancel{4}_{1}}=11$

Ответ: 11.

На одной странице можно оформлять **только одну** задачу. Отметьте **крестиком** номер задачи, решение которой представлено на странице. Также укажите номер страницы и суммарное количество страниц в решении каждой задачи отдельно.

1 ☐ 2 ☒ 3 ☐ 4 ☐ 5 ☐ 6 ☐ 7 ☐

СТРАНИЦА 3 ИЗ 10

Если отмечено более одной задачи или не отмечено ни одной задачи, страница считается черновиком и не проверяется. **Страницы по каждой из задач нумеруются отдельно.** Порча QR-кода недопустима!

$$\begin{cases} |x-3y| \le 3 \\ |3x-y| \le 1 \end{cases} \Rightarrow \begin{cases} x-3y \le 3 \\ x-3y \ge -3 \\ 3x-y \le 1 \\ 3x-y \ge -1 \end{cases} \Rightarrow \begin{cases} y \ge \frac{x}{3}-1 \\ y \le \frac{x}{3}+1 \\ y \ge 3x-1 \\ y \le 3x+1 \end{cases}$$

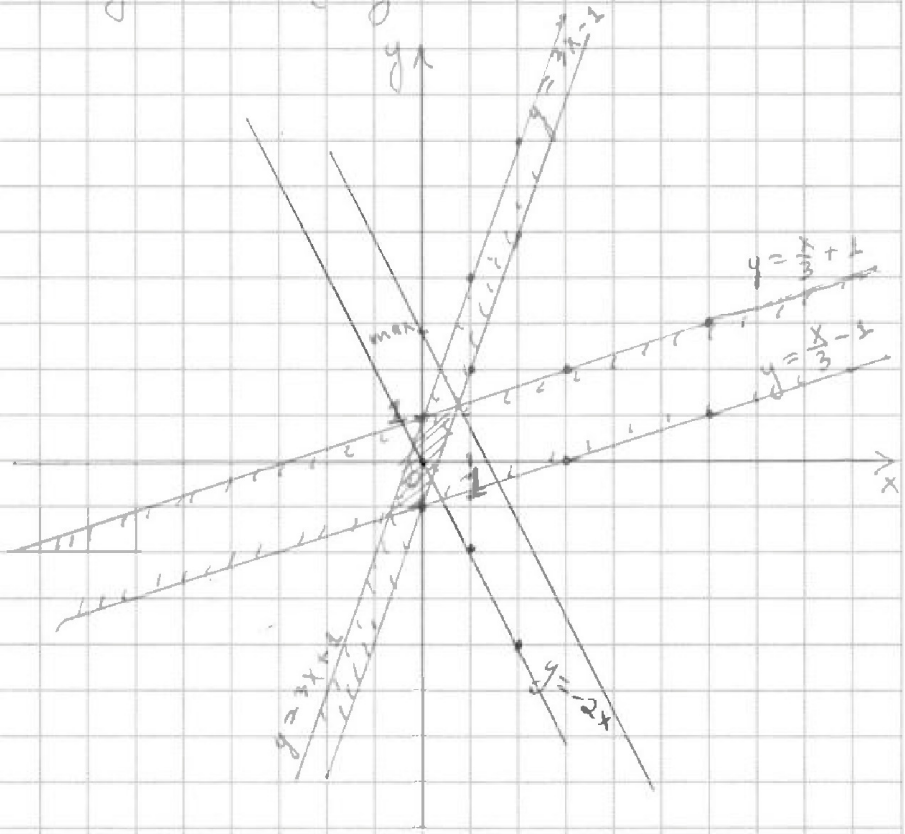

Границы:

$$\begin{cases} y=\frac{x}{3}-1 \ (1) \\ y=\frac{x}{3}+1 \ (2) \\ y=3x-1 \ (3) \\ y=3x+1 \ (4) \end{cases}$$

Пробные точки:

1) $(0;0)$: $0 \ge -1$ - да

2) $(0;0)$ $0 \le 1$ - да

3) $(0;0)$ $0 \ge -1$ - да

4) $(0;0)$ $0 \le 1$ - да

$4y+8x=0$

Построим прямую $4y=-8x$, $y=-2x$ и будем двигать вверх вниз, чтобы найти max значение $4y+8x$

По графику max достигается в точке пересечения прямых $y=\frac{x}{3}+1$ и $y=3x-1$ Продолж. на стр. 4

На одной странице можно оформлять **только одну** задачу. Отметьте **крестиком** номер задачи, решение которой представлено на странице. Также укажите номер страницы и суммарное количество страниц в решении каждой задачи отдельно.

1 ☐ 2 ☐ 3 ☒ 4 ☐ 5 ☐ 6 ☐ 7 ☐

СТРАНИЦА 9 ИЗ 10

Если отмечено более одной задачи или не отмечено ни одной задачи, страница считается черновиком и не проверяется. **Страницы по каждой из задач нумеруются отдельно.** Порча QR-кода недопустима!

$A = m^2 + 2mn + n^2 - 9m - 9n = (m+n)^2 - 9(m+n) = \underbrace{(m+n)}_{\in \mathbb{N}}\underbrace{(m+n-9)}_{\in \mathbb{Z}}$

$B = m^2n + mn^2 - 3mn = \underbrace{mn}_{\in \mathbb{N}}\underbrace{(m+n-3)}_{\in \mathbb{Z}}$ $\quad m+n \neq 1$,

$$\begin{cases} (m+n)(m+n-9) = 13p^2 \ (1) \\ mn(m+n-3) = 75q^2 \\ (m+n)(m+n-9) = 75q^2 \ (2) \\ mn(m+n-3) = 13p^2 \end{cases}$$

1) $m+n = 13$, $13-9 = p^2$, $p = \pm 2$

2. $m+n = 13p$, $13p - 9 = p$, $p \notin \mathbb{Z}$

3. $m+n = 13p^2$, $13p^2 - 9 = 1$, $p \notin \mathbb{Z}$

4. $m+n = p$, $p - 9 = 13p$, $p < 0$

1) $m+n = 13 \Rightarrow 10mn = 75q^2$

$2mn = 15q^2$

$mn = \frac{15q^2}{2} \Rightarrow q^2 \vdots 2 \Rightarrow q = 2$

$13 \cdot 4 = 13 \cdot 4$

$30 \cdot 10 = 75 \cdot 4$

$\begin{cases} mn = 30 \\ m+n = 13 \end{cases} \Rightarrow (m,n) = (10,3); (3;10)$

$(1;13); (13;1)$

2) $mn = 13 \Rightarrow m+n = 14$, $13 \cdot 11 = p^2$, $p \notin \mathbb{Z}$

$(13,p)(p,13)$

$mn = 13p$, $\underbrace{13+p}_{m+n} - 3 = p$, $\varnothing$

$mn = 13p^2$: $13p + p - 3 = 1$ $\quad 14p = 4$, $p \notin \mathbb{Z}$

$13p^2 + 1 - 3 = 1$ $\quad 13p^2 = 3$, $p \notin \mathbb{Z}$

$13 + p^2 - 3 = 1$ $\quad p^2 = -9$, $p \notin \mathbb{N}$

$(1;1)$

$mn = 1$: $2 - 3 = 13p^2$, $p \notin \mathbb{Z}$

Ответ $(10,3)$; $(3;10)$

На одной странице можно оформлять **только одну** задачу. Отметьте **крестиком** номер задачи, решение которой представлено на странице. Также укажите номер страницы и суммарное количество страниц в решении каждой задачи отдельно.

1 ☐ 2 ☐ 3 ☒ 4 ☒ 5 ☐ 6 ☐ 7 ☐

СТРАНИЦА __ ИЗ __

Если отмечено более одной задачи или не отмечено ни одной задачи, страница считается черновиком и не проверяется. **Страницы по каждой из задач нумеруются отдельно.** Порча QR-кода недопустима!

$\triangle YMC \sim \triangle AXC$, $\angle MYC = \angle XAC$, $\angle C$ - общий $\Rightarrow$

$$\frac{YM}{AX} = \frac{YC}{AC} = \frac{MC}{XC} = \frac{4a}{3a}$$

№3

$$\begin{cases} A = 13p^2 \\ B = 75q^2 \end{cases} \Rightarrow \begin{cases} m^2+2mn+n^2-9m-9n = 13p^2 \\ m^2n+mn^2-3mn = 75q^2 \end{cases} \Rightarrow \begin{cases} (m+n)^2-9(m+n) = 75q^2 \\ mn(m+n-3) = 13p^2 \end{cases} \Rightarrow \begin{cases} (m+n)(m+n-9) = 13p^2 \quad (1) \\ mn(m+n-3) = 75q^2 \quad (2) \\ (m+n)(m+n-9) = 75q^2 \quad (3) \\ mn(m+n-3) = 13p^2 \quad (4) \end{cases}$$

$$\begin{cases} A = 75q^2 \\ B = 13p^2 \end{cases}$$

$\frac{24}{18}$

1) $m+n=13$, $m+n-9=p^2=13-9=p^2=4$, $p=2$

(1,12) (4,9) (7,6) (10,3)
(2,11) (5,8) (8,5) (11,2)
(3,10) (6,7) (9,4) (12,1)

$m+n=13p$, $m+n-9=p$, $13p-9=p$, $12p=9$, $p \notin \mathbb{Z}$

$m+n=13p^2$, $m+n-9=1$, $13p^2-9=1$, $13p^2=10$, $p \notin \mathbb{Z}$

не м.б.: $m+n=1$, ~~$m+n-9=13p^2$~~, ~~$-8=13p^2$~~, ~~$p \notin \mathbb{R}$~~

2) $mn=3$, $m+n-3=25q^2$ 1) $15q$ $3q$ — m,n (6,7) (3,6) 30 (3,10) (10,3) 36 (9,4) (4,9)

нет пары из (1)

$mn=15$, $m+n-3=5q^2$ $mn=25$ $3q^2$

нет пары из (1)

$mn=75$, $m+n-3=q^2$ $mn=25q$ $15q^2$ $q=1$ $q=10$ — не подх. $q=12$

$5 \cdot 5q$ $25q^2$

нет пары из (1)

$mn=75q$, $m+n-3=q$

$mn=75q^2$; $m+n-3=1$

$mn=1$

не м.б., т.к. $m,n \in \mathbb{N}$

$\sqrt{(x+1)(6-x)} + \sqrt{(x+1)(6-x)} - \sqrt{x+1} + \sqrt{6-x}$

$\sqrt{x+1}(\sqrt{(6-x)}-1) + \sqrt{6-x}(\sqrt{x+1}+1)$

$4(6+5x-x^2) + x+1 + 6-x$

$a = x+1$ $-a = -x-1$, $-x-1+7$

$2\sqrt{a(7-a)} - \sqrt{a} + \sqrt{7-a} = 5$

$4a(7a-a^2) + \cancel{a} + 7 - \cancel{a} - 4a\sqrt{7-a} + 4(7-a)\sqrt{a} - 2\sqrt{a(7-a)} = 25$

На одной странице можно оформлять **только одну** задачу. Отметьте **крестиком** номер задачи, решение которой представлено на странице. Также укажите номер страницы и суммарное количество страниц в решении каждой задачи отдельно.

1 ☐ 2 ☐ 3 ☐ 4 ☒ 5 ☐ 6 ☐ 7 ☐

Если отмечено более одной задачи или не отмечено ни одной задачи, страница считается черновиком и не проверяется. **Страницы по каждой из задач нумеруются отдельно.** Порча QR-кода недопустима!

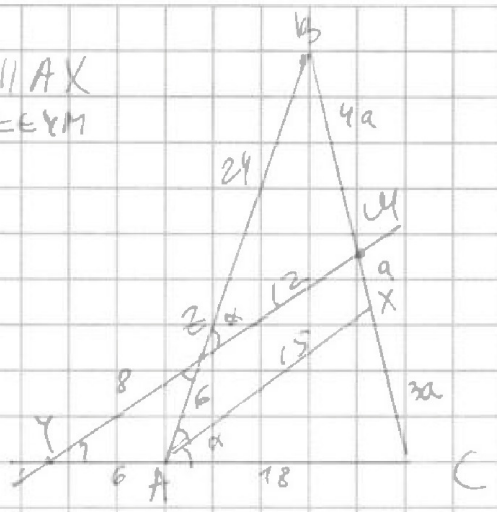

Дано:

$\triangle ABC$, AX – бисс., M – сер. BC, $YM \parallel AX$, $Z \in YM$

$AC = 18$, $AZ = 6$, $YZ = 8$, BC – ?

Решение:

$\angle XAC = \angle BZM = \angle ZYC$, как соответственные, $\angle BZM = \angle YZA$, как вертикальные $\Rightarrow \angle ZYC = \angle YZA \Rightarrow \triangle YAZ$ – р/б $\Rightarrow$

$ZA = YA = 6$

По т. Менелая для $\triangle ABC$ и секущей YM:

$$\frac{AZ}{ZB} \cdot \frac{BM}{MC} \cdot \frac{CY}{AY} = 1; \quad \frac{6}{ZB} \cdot 1 \cdot \frac{6+18}{6} = 1$$

$ZB = 24 \Rightarrow AB = 30$; т.к. AX – бисс., то $\frac{BX}{XC} = \frac{AB}{AC} = \frac{30}{18} = \frac{5}{3}$

Пусть $BC = 8a$, $BM = MC = 4a$, $BX = 5a$, $XC = 3a$

По т. Менелая $\triangle ABC$ и секущей MY:

$$\frac{MZ}{ZY} \cdot \frac{YA}{AC} \cdot \frac{BC}{BM} = 1; \quad \frac{MZ}{8} \cdot \frac{6}{18} \cdot \frac{2}{1} = 1, \quad \frac{MZ}{8} = \frac{3}{2}, \quad MZ = 12$$

$\triangle ZBM \sim \triangle ABX$, $\angle BZM = \angle BAX = \angle XAC$, $\angle B$ – общий

$$\frac{ZM}{AX} = \frac{ZB}{AB} = \frac{24}{30} = \frac{4}{5} \qquad \frac{12}{AX} = \frac{4}{5}, \quad AX = 15$$

Продолж. на стр. 6

На одной странице можно оформлять **только одну** задачу. Отметьте **крестиком** номер задачи, решение которой представлено на странице. Также укажите номер страницы и суммарное количество страниц в решении каждой задачи отдельно.

1 ☐ 2 ☐ 3 ☐ 4 ☒ 5 ☐ 6 ☐ 7 ☐

СТРАНИЦА 6 ИЗ 10

Если отмечено более одной задачи или не отмечено ни одной задачи, страница считается черновиком и не проверяется. **Страницы по каждой из задач нумеруются отдельно.** Порча QR-кода недопустима!

по т. косинусов в $\triangle BZM$ и $\triangle XAC$:

$$\begin{cases} 16a^2 = 24^2+12^2-2\cos\alpha\cdot 12\cdot 24 \\ 9a^2 = 15^2+18^2-2\cos\alpha\cdot 15\cdot 18 \end{cases} \qquad \begin{cases} \cos\alpha = \dfrac{24^2+12^2-16a^2}{2\cdot 12\cdot 24} \\ \cos\alpha = \dfrac{15^2+18^2-9a^2}{2\cdot 15\cdot 18} \end{cases}$$

$$\frac{24^2+12^2-16a^2}{16} = \frac{15^2+18^2-9a^2}{15}$$

$$15(12^2\cdot 4+12^2)-240a^2 = 16(9\cdot 5^2+9\cdot 6^2)-144a^2$$

$$96a^2 = 15\cdot 144\cdot 5 - 144(25+36) \quad /:6$$

$$16a^2 = 6\cdot 4\cdot 75 - 6\cdot 4\cdot 61 \quad /:8$$

$$\cancel{4a^2 = 6\cdot 75-6} \quad 2a^2 = 3\cdot 75-3\cdot 61 = 3(\underset{14}{75-61}) =$$

$$a^2 = 21.$$

$$a = \sqrt{21} \Rightarrow BC = 8a = 8\sqrt{21}$$

Ответ: $8\sqrt{21}$.

На одной странице можно оформлять **только одну** задачу. Отметьте **крестиком** номер задачи, решение которой представлено на странице. Также укажите номер страницы и суммарное количество страниц в решении каждой задачи отдельно.

1 ☐ 2 ☐ 3 ☒ 4 ☒ 5 ☐ 6 ☐ 7 ☐

СТРАНИЦА __ ИЗ __

Если отмечено более одной задачи или не отмечено ни одной задачи, страница считается черновиком и не проверяется. **Страницы по каждой из задач нумеруются отдельно.** Порча QR-кода недопустима!

$2\cdot 2\cdot 6\cdot 2^2\cdot 6$

$2^3\cdot 6^2$

$2\cdot 3\cdot 5\cdot 3\cdot 6$

$3\cdot 5\cdot 6^2$

$15\cdot 12^2(16+1) - 8(15^2+18^2) =$

$= 4(15\cdot 36\cdot 17 - (2\cdot 15^2 + 2\cdot 18^2))$

$9180 - 1098 = 8082$

$8082 \mid 2$

$4041 \quad 3$

$1347 \quad 3$

449

$168 \mid 24 \quad 24 \mid 7$

$42 \times 3 = 126$

$449 \mid 7$

$1627 \mid 42$

$126 \quad 3$

367

$4\cdot 2\cdot 3^2\cdot 449$

$27\cdot 7$

$6508 \mid 2$

$3254 \mid 2$

1627

$144 \mid 2$

$64 \mid 72$

$545 \times 5 = 2725$

$2725 - 1098 = 1627$

$549 \times 2 = 1098$

$225 + 324 = 549$

$144 \mid 9$

$24 \mid 36$

$549 \times 8 = 4392$

$2180 \times 5 = 10900$

$10900 - 4392 = 6508$

$12\cdot 12\cdot 12\cdot 2$

$4\cdot 3 \quad 6\cdot 2\cdot 2$

$15 \times 90 = 1350$

$1350 - 150 - 15$

$\frac{1}{4}\cdot\frac{3}{18}$

$\frac{M2}{8}\quad \frac{6}{18}\cdot\frac{2}{9}$

$225 + 324 = 549$

$\begin{cases} \sqrt{x+1} - \sqrt{6-y} + 5 = 2\sqrt{6+5x-y^2} \\ x^4+5x^2-\sqrt{y} = y^4 - \sqrt{x} + 5y^2 \end{cases}$

$x^4+5x^2+\sqrt{x} = y^4+5y^2+\sqrt{y}$

$x = y$

$\sqrt{x+1} - \sqrt{6-x} + 5 = 2\sqrt{6+5x-x^2}$

$x^2-5x-6 = (x+1)(x-6)$

$D = 25+24 = 49$

$x_{1,2} = \frac{5\pm 7}{2}$; $\begin{cases} x_1 = -1 \\ x_2 = 6 \end{cases}$

$x^2(x^2+5) - \sqrt{y} = y^2(y^2+5) - \sqrt{x}$

$2180(4+1) - 8\cdot 549$

$144 \times 15 = 720$

144

2180

$1350 - 549 = 801$

$4(545\cdot 5 - 2\cdot 549)$

$4\cdot 1627$

$267 \mid 7$

$57 \mid 38$

$169 = 2\cdot 7$

$16 \times 15 = 180$

$240 - 72 = 168$

На одной странице можно оформлять **только одну** задачу. Отметьте **крестиком** номер задачи, решение которой представлено на странице. Также укажите номер страницы и суммарное количество страниц в решении каждой задачи отдельно.

1 ☐ 2 ☐ 3 ☐ 4 ☐ 5 ☒ 6 ☐ 7 ☐

СТРАНИЦА 7 ИЗ 10

Если отмечено более одной задачи или не отмечено ни одной задачи, страница считается черновиком и не проверяется. **Страницы по каждой из задач нумеруются отдельно.** Порча QR-кода недопустима!

$$\begin{cases} \sqrt{x+1} - \sqrt{6-y} + 5 = 2\sqrt{6+5x-y^2} \ (1) \\ x^4+5x^2 - \sqrt{y} = y^4 - \sqrt{x} + 5y^2 \ (2) \end{cases}$$

2) $x^4y^4 + 5(x^2-y^2) + \sqrt{x} - \sqrt{y} = 0$

$(x^2+y^2)(x+y)(\sqrt{x}+\sqrt{y})(\sqrt{x}-\sqrt{y}) + 5(x+y)(\sqrt{x}+\sqrt{y})(\sqrt{x}-\sqrt{y}) + \sqrt{x}-\sqrt{y} = 0$

$(\sqrt{x}-\sqrt{y})\left((x^2+y^2)(x+y)(\sqrt{x}+\sqrt{y}) + 5(x+y)(\sqrt{x}+\sqrt{y}) + 1\right) = 0$

$\left[\begin{array}{l} \sqrt{x} = \sqrt{y} \\ (x^2+y^2)(x+y)(\sqrt{x}+\sqrt{y}) + 5(x+y)(\sqrt{x}+\sqrt{y}) + 1 = 0 \end{array}\right. \Rightarrow x = y$

не м.б., т.к. все скобки ≥ 0 с переменными

1) $\sqrt{x+1} - \sqrt{6-x} + 5 = 2\sqrt{6+5x-x^2}$

$-x^2+5x+6 = -(x+1)(x-6) = \underset{\geq 0}{(x+1)}\underset{\geq 0}{(6-x)} \Rightarrow \begin{cases} x \geq 1 \\ x \leq 6 \end{cases}$

$D = 25 + 24 = 49$

$x_{1,2} = \frac{-5 \pm 7}{-2}$; $\left[\begin{array}{l} x_1 = 6 \\ x_2 = -1 \end{array}\right.$

$\sqrt{x+1} - \sqrt{6-x} + 5 = 2\sqrt{x+1} \cdot \sqrt{6-x}$

$\cancel{x+1+6-x+25 - 2\sqrt{(x+1)(6-x)} + 10\sqrt{x+1} - 10\sqrt{6-x} = 4(x+1)(6-x)}$

$2\sqrt{(x+1)(6-x)} - \sqrt{x+1} + \sqrt{6-x} = 5$

$\cancel{24 + 20x - 4x^2 + x+1 + 6 - x - 4(x+1)\sqrt{6-x} + 2(6-x)\sqrt{x+1} - 2\sqrt{(x+1)(6-x)} =}$

$\cancel{= 25; \quad 4x^2 - 20x + 4(x+1)\sqrt{6-x} - 2(6-x)\sqrt{x+1} + 2\sqrt{(x+1)(6-x)} = 5}$

$\cancel{a = x-1 \Rightarrow 6-x = 7-a; \quad 2\sqrt{a(7-a)} - \sqrt{a} + \sqrt{7-a} = 5}$

$\cancel{28a - 4a^2 + 7 - 4a\sqrt{7-a} + 4(7-a)\sqrt{a} - 2\sqrt{a(7-a)} = 25}$

$\cancel{28a - 4a^2 = 2(2a\sqrt{7-a} - 2(7-a)\sqrt{a} + \sqrt{a(7-a)} - 9)}$

На одной странице можно оформлять **только одну** задачу. Отметьте **крестиком** номер задачи, решение которой представлено на странице. Также укажите номер страницы и суммарное количество страниц в решении каждой задачи отдельно.

1 ☐ 2 ☐ 3 ☐ 4 ☐ 5 ☒ 6 ☐ 7 ☐

СТРАНИЦА 8 ИЗ 10

Если отмечено более одной задачи или не отмечено ни одной задачи, страница считается черновиком и не проверяется. **Страницы по каждой из задач нумеруются отдельно.** Порча QR-кода недопустима!

$7a-2a^2=2a\sqrt{7-a}-2(7-a)\sqrt{a}+\sqrt{a(7-a)}+9$

$7a-2a^2-9=\sqrt{7-a}\left(2a-2\sqrt{a(7-a)}+\sqrt{a}\right)$

$2\sqrt{(x+1)(6-x)}-\sqrt{x+1}+\sqrt{6-x}=5$

$\sqrt{6-x}\left(2\sqrt{x+1}+1\right)=5+\sqrt{x+1}$

$(6-x)\left(4(x+1)+4\sqrt{x+1}+1\right)=25+10\sqrt{x+1}+x+1$

$24(x+1)+24\sqrt{x+1}+6-4x(x+1)-4x\sqrt{x+1}-x=25+10\sqrt{x+1}+x+1$

$f(x)=2\sqrt{(x+1)(6-x)}$ возрастает

$f(x)=-\sqrt{x+1}$ убывает

$f(x)=\sqrt{6-x}$ возрастает, $f(x)=5$ монотонна $\Rightarrow$ 1 корень

$x+1=a$, $2\sqrt{a(7-a)}-\sqrt{a}+\sqrt{7-a}=5$

$\sqrt{7-a}=0$: $\sqrt{a}=5$, $\sqrt{x+1}=5$, $x+1=25$, $x=24$

$\sqrt{a}=0$: $\sqrt{7-a}=5$, $\sqrt{6-x}=5$, $6-x=25$, $x=-19$

$\sqrt{(\sqrt{a}+\sqrt{7-a})^2}-a-7+a-\sqrt{a}+\sqrt{7-a}=5$

$(\sqrt{a}+\sqrt{7-a})^2+\sqrt{7-a}-\sqrt{a}=12$

На одной странице можно оформлять **только одну** задачу. Отметьте **крестиком** номер задачи, решение которой представлено на странице. Также укажите номер страницы и суммарное количество страниц в решении каждой задачи отдельно.

1 ☐ 2 ☐ 3 ☐ 4 ☐ 5 ☐ 6 ☒ 7 ☐

СТРАНИЦА 10 ИЗ 10

Если отмечено более одной задачи или не отмечено ни одной задачи, страница считается черновиком и не проверяется. **Страницы по каждой из задач нумеруются отдельно.** Порча QR-кода недопустима!

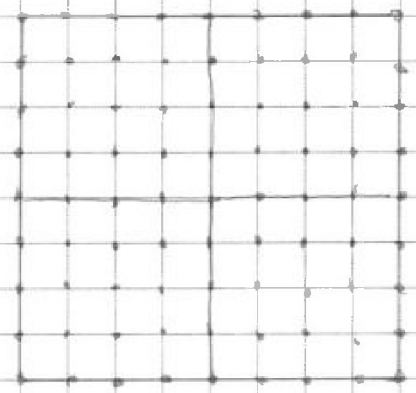

Способов закрасить ~~симм.~~ относит. центра узла, лежащих на диагон. квадрата: 4

Рассмотрим 1/4 часть квадрата, т.к. если делать раскраски на ней, то на остальных трёх аналогично

Кол-во вариантов раскрасить 2 узла: $C_{16}^2 = \frac{16!}{2 \cdot 14!} =$

$= 16 \cdot 15 = 240$

$4 \cdot 240 = 960$ – кол. способов закрасить 2 узла, если они в 1 четверти.

Рассмотрим два ~~противоположных~~ квадрата 4x4:

Способов выбрать оттуда 2 узла $C_{32}^2 = 32 \cdot 31 = 992$

Ответ: $4(992 + 240) = 4928$

На одной странице можно оформлять **только одну** задачу. Отметьте **крестиком** номер задачи, решение которой представлено на странице. Также укажите номер страницы и суммарное количество страниц в решении каждой задачи отдельно.

1 ☐ 2 ☐ 3 ☒ 4 ☒ 5 ☐ 6 ☐ 7 ☐

СТРАНИЦА __ ИЗ __

Если отмечено более одной задачи или не отмечено ни одной задачи, страница считается черновиком и не проверяется. **Страницы по каждой из задач нумеруются отдельно.** Порча QR-кода недопустима!

$(x+1)(6-y) = 6x - xy + 6 - y$ $\quad (x^2+y^2+5)$

$(\sqrt{x}+\sqrt{y})^2 - 2\sqrt{xy}$

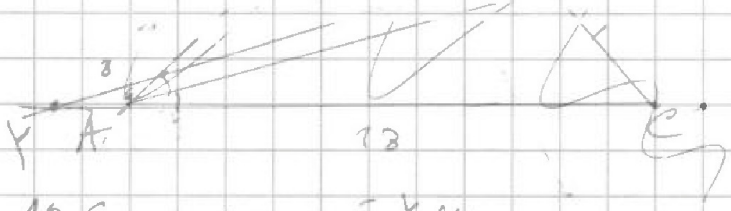

Дано

$x^4 - y^4 + 5(x^2-y^2) + \sqrt{x} - \sqrt{y} = 0$

$\triangle ABC$

$(x^2+y^2)(x^2-y^2) + 5(x+y)(x-y) + \sqrt{x} - \sqrt{y} = 0$

AX – бисс.

$(x^2+y^2)(x+y)(\sqrt{x}+\sqrt{y})(\sqrt{x}-\sqrt{y}) + 5(x+y)(\sqrt{x}+\sqrt{y})(\sqrt{x}-\sqrt{y}) + \ldots$

M – сер. BC

$\sqrt{x}-\sqrt{y})((x^2+y^2)(x+y)(\sqrt{x}+\sqrt{y}) + 5(x+y)(\sqrt{x}+\sqrt{y}) + 1) = 0$

$AC = 18$, $AZ = 6$, $YZ = 8$

$BC - ?$

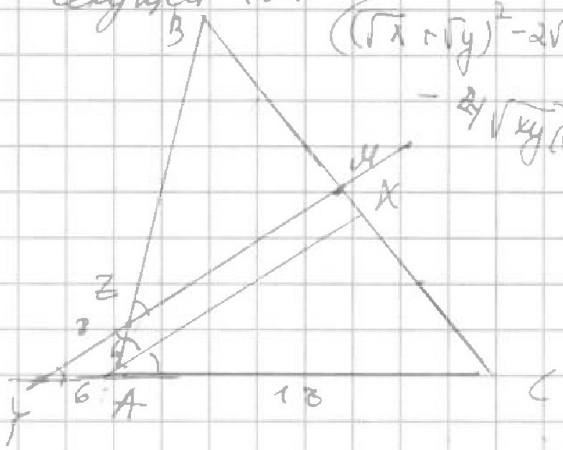

По т. Менелая $\triangle ABC$ и секущей YM:

$((\sqrt{x}+\sqrt{y})^2 - 2\sqrt{xy})^2 - 2\sqrt{xy(x+y)}$

$\frac{AZ}{ZB} \cdot \frac{BM}{MC} \cdot \frac{CY}{YA} = 1$

$\frac{6}{ZB} \cdot \frac{1}{1} \cdot \frac{18+YA}{YA} = 1$

$\frac{6}{ZB} \cdot \left(\frac{18}{YA} + 1\right) = 1$

$\angle ZAX = \angle BZM$; $\angle ZYA = \angle XAC$, как соответственные,

$\angle BZM = \angle YZA$, как вертикальные, $\angle ZAX = \angle BZM = \angle ZYA = \angle XAC = \angle YZA$,

т.к. AX – биссектриса $\Rightarrow \triangle YZA$ – р/б $\Rightarrow ZA = YA = 6$

из т. Менелая

$\frac{6}{ZB} \cdot 4 = 1 \quad \frac{24}{ZB} = \frac{1}{1}$, $ZB = 24 \Rightarrow AB = 24+6 = 30$

т.к. AX – бисс., то $\frac{AB}{AC} = \frac{BX}{XC} = \frac{30}{18} = \frac{5}{3}$. Пусть $BC = 8a$, тогда $BM = MC = 4a$, $BX = 5a$, $XC = 3a$

На одной странице можно оформлять **только одну** задачу. Отметьте **крестиком** номер задачи, решение которой представлено на странице. Также укажите номер страницы и суммарное количество страниц в решении каждой задачи отдельно.

1 ☐ 2 ☐ 3 ☒ 4 ☒ 5 ☐ 6 ☐ 7 ☐

СТРАНИЦА __ ИЗ __

Если отмечено более одной задачи или не отмечено ни одной задачи, страница считается черновиком и не проверяется. **Страницы по каждой из задач нумеруются отдельно.** Порча QR-кода недопустима!

$m+n=3,\ m+n-9=25a^2$

$m+n=15,\ m+n-9=5a^2$

$m+n=25$

$\frac{MZ}{ZY}\cdot\frac{YA}{AC}\cdot\frac{BC}{BM}=1$

$\frac{MZ}{ZY}\cdot\frac{1}{3}\cdot\frac{2}{1}=1$

$\frac{MZ}{ZY}\cdot\frac{2}{3}=1$

$\frac{MZ}{ZY}=\frac{3}{2}\Rightarrow\frac{MZ}{8}=\frac{3}{2},\ MZ=12$

$\triangle ZBM\sim\triangle ABX:\ \frac{ZB}{AB}=\frac{BM}{BX}=\frac{ZM}{AX}=\frac{24}{30}=\frac{4}{5}=\frac{12}{AX}$

$AX=15$

$\triangle ZBM:\ 16a^2=24^2+12^2-2\cos\alpha\cdot24\cdot12$

$\cos\alpha=\frac{24\cdot12+12\cdot6-8a^2}{24\cdot12}$

$\triangle XAC:\ 9a^2=15^2+18^2-2\cos\alpha\cdot15\cdot18$

$\cos\alpha=\frac{15^2+18^2-9a^2}{2\cdot15\cdot18}$

$(x+1)(24-4x-10)+(x+1)(24+6-4x-x-1)=25$